



【問題 1】

何びきいるか数えたいと思います。上手な数え方はあるでしょうか？ みんなの考えを出し合ひましょう。




【問題 2】

十ぴきずつ囲んでみました。何びきいるかわかりましたか？



【問題3】

百びきずつ囲んでみました。何びきいるかわかりましたか？



【問題 4】

千びきで囲みました。何びきいるかわかりましたか？

